© Hatier 2021 - Reproduction autorisée pour une classe seulement.

Volumes en cm³

L'unité de volume est celui d'un petit cube de 1 cm d'arête.
Calcule le volume de chaque assemblage de petits cubes.

1

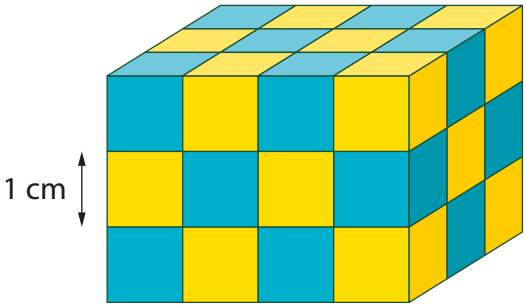

2

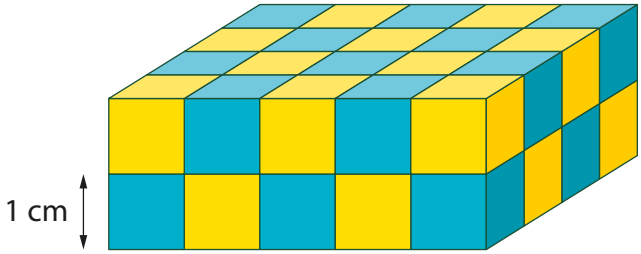

3

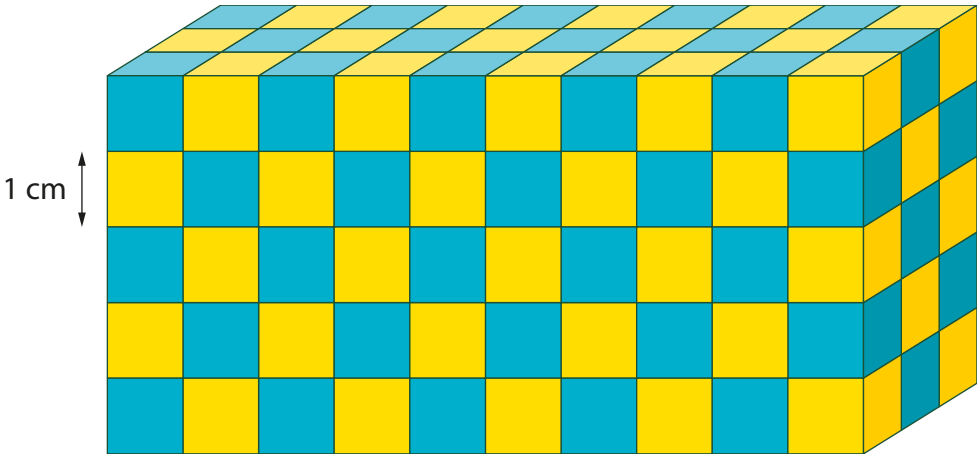

4

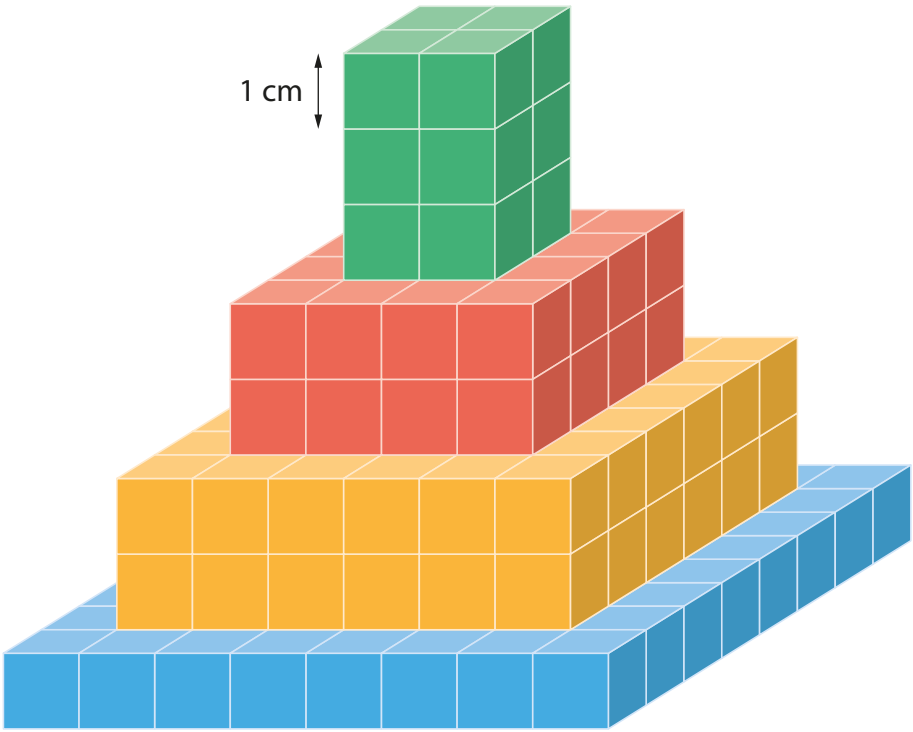

© Hatier 2021 - Reproduction autorisée pour une classe seulement.

Volumes en cm³ – Corrigé

Volume de l'assemblage 1 = 36 cm^3

Volume de l'assemblage 2 = 40 cm^3

Volume de l'assemblage 3 = 150 cm^3

Volume de l'assemblage 4 = 64 cm^3 + 72 cm^3 + 32 cm^3 + 12 cm^3 = 180 cm^3