


## Énigme



 *Énigme*

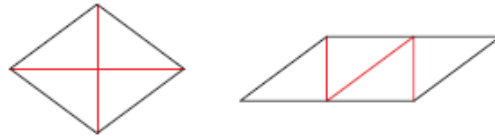
**Aide :** tu peux faire des essais d'assemblages.

Commence par assembler deux triangles par un côté de même longueur, puis assemble un troisième triangle à cet assemblage, puis le quatrième triangle. Compte le nombre de côtés du polygone que tu obtiens.

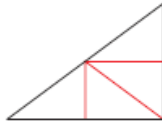
*Va à la page suivante si tu veux vérifier ta réponse.*

**Réponses :** Voici des exemples de figures, mais il en existe d'autres.

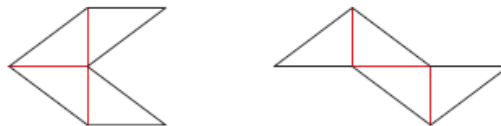
a. 4 côtés



b. 3 côtés



c. 6 côtés



d. 5 côtés

