© Hatier 2020 - Reproduction autorisée pour une classe seulement.



# Des polygones

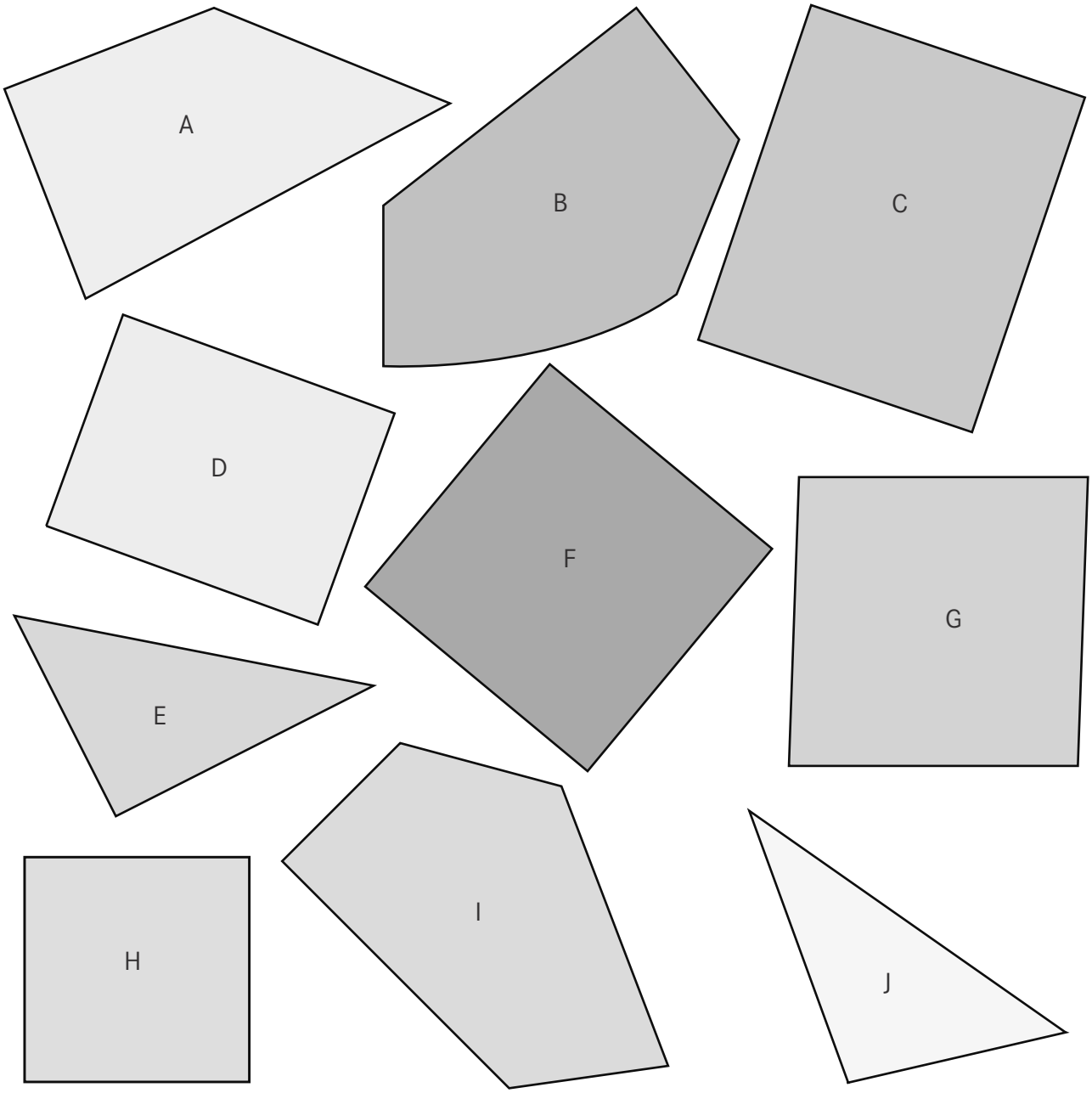

**A** **À quelle figure correspond chaque description ?**

**a.** Je suis un polygone à 5 côtés. .....

**b.** Je suis un quadrilatère et je n'ai qu'un angle droit. .....

**c.** Je suis un carré de 4 cm 5 mm de côté. .....

**d.** Je suis un rectangle. Ma longueur mesure 5 cm 5 mm et ma largeur 4 cm 5 mm. .....

**B** **Rédige une description de la figure E qui permet de la reconnaitre parmi les autres figures.**

.....

.....

.....

© Hatier 2020 - Reproduction autorisée pour une classe seulement.


# Corrigé des exercices 4 à 8

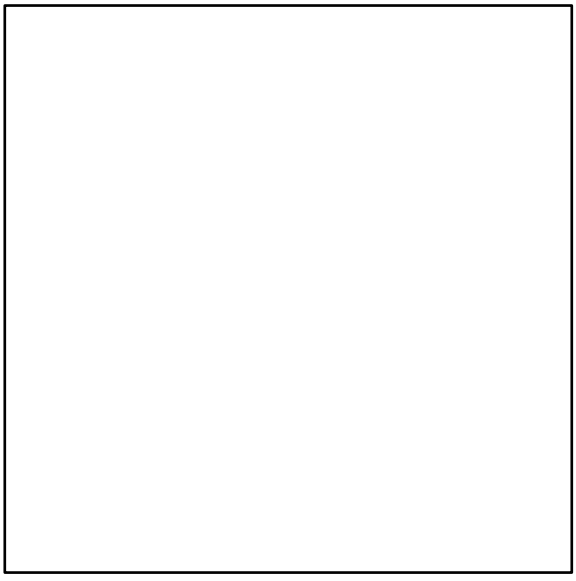

Exercice 4

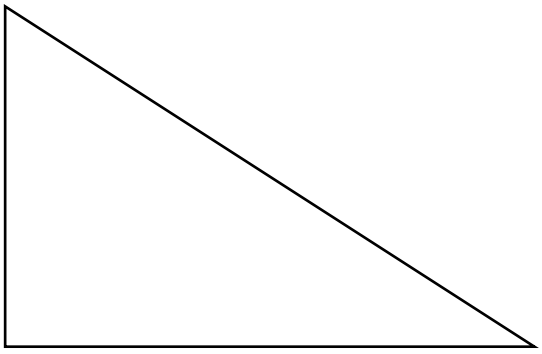

Exercice 6

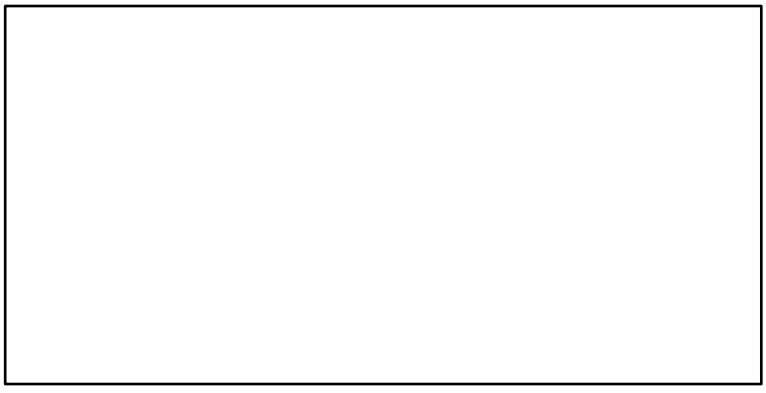

Exercice 5

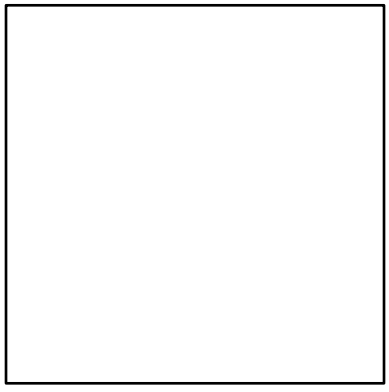

Exercice 7

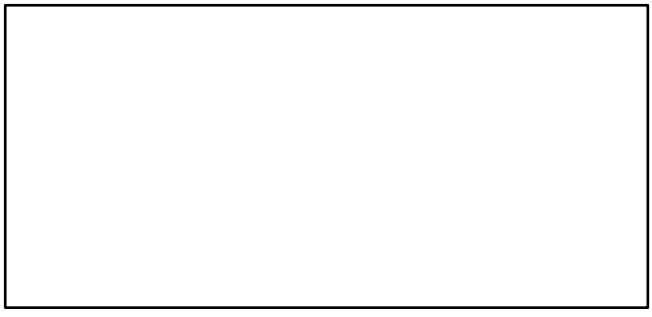

Exercice 8