© Hatier 2020 - Reproduction autorisée pour une classe seulement.

Construction d'une voie ferrée

A Des shadoks ont construit plusieurs tronçons d'une voie ferrée.
Pour chaque tronçon, les shadoks ont-ils posé les rails correctement ?
Expliquez votre réponse.

Tronçon 1 La pose est correcte La pose est incorrecte

Explication : .....

Tronçon 2 La pose est correcte La pose est incorrecte

Explication : .....

Tronçon 3 La pose est correcte La pose est incorrecte

Explication : .....

© Hatier 2020 - Reproduction autorisée pour une classe seulement.

Droites parallèles (1)

B **Trace une droite parallèle à la droite tracée.**

L'écartement entre les deux droites doit être de 4 cm.

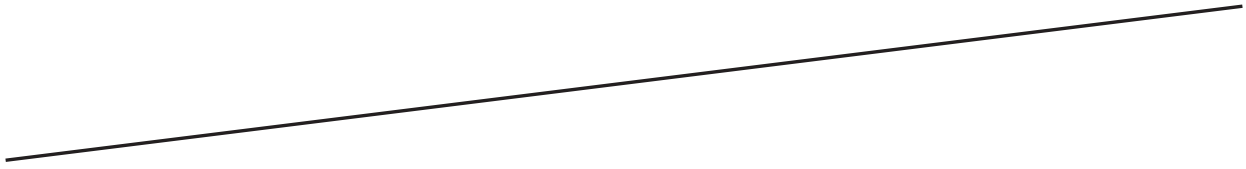

C **Les deux droites sont-elles parallèles ?** OUI NON

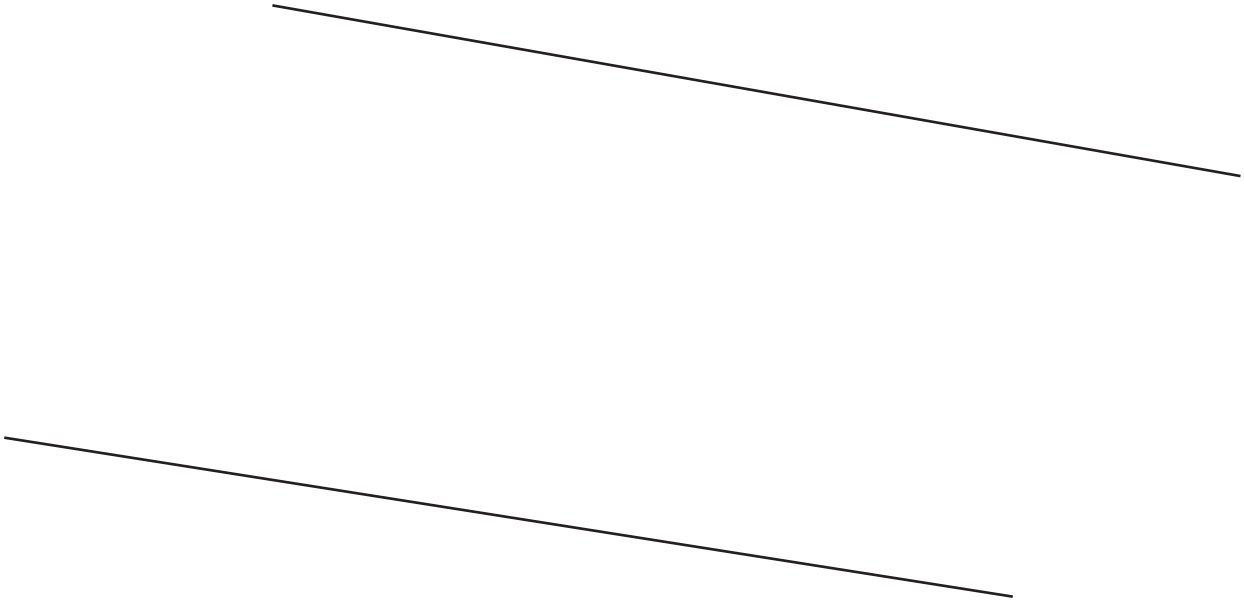

© Hatier 2020 - Reproduction autorisée pour une classe seulement.

Droites parallèles (2)

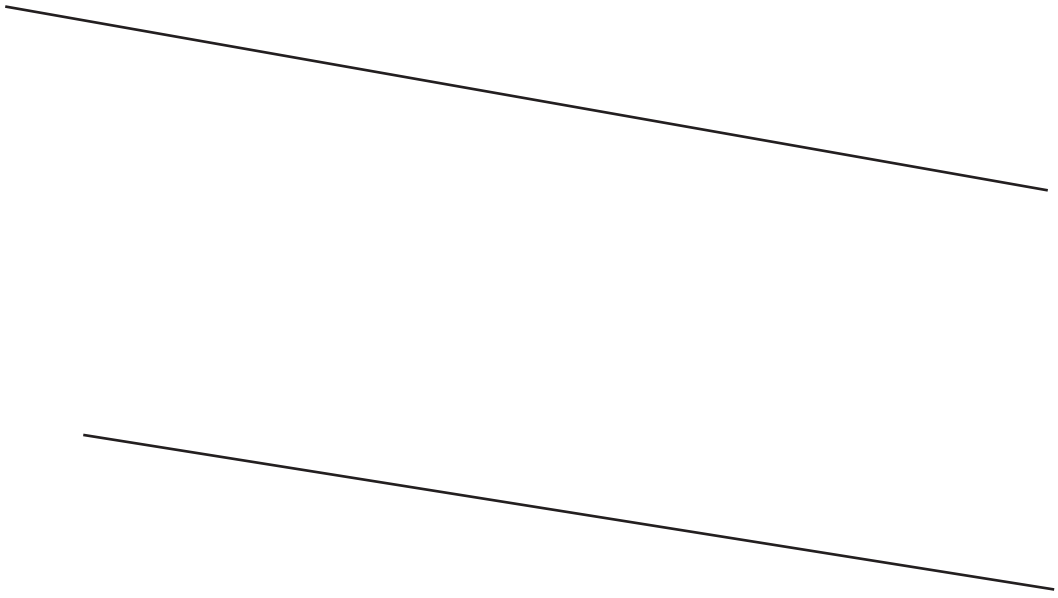

D **Les deux droites sont-elles parallèles ?** OUI NON

Utilise un guide-âne pour décider.

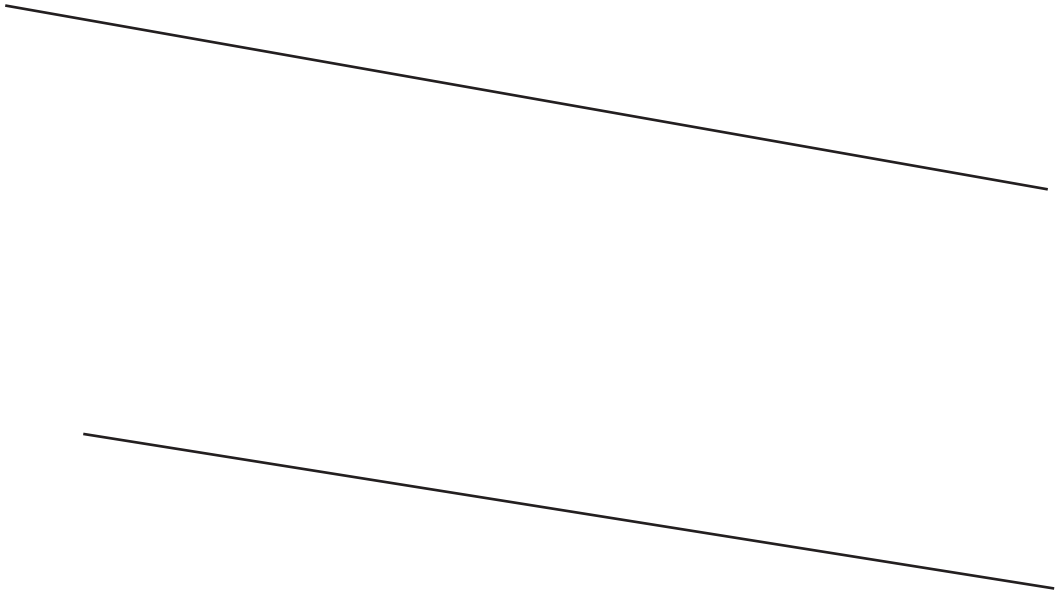

D **Les deux droites sont-elles parallèles ?** OUI NON

Utilise un guide-âne pour décider.